Zajęcia kk- kl. 5buP 15.06.2020 r

1.

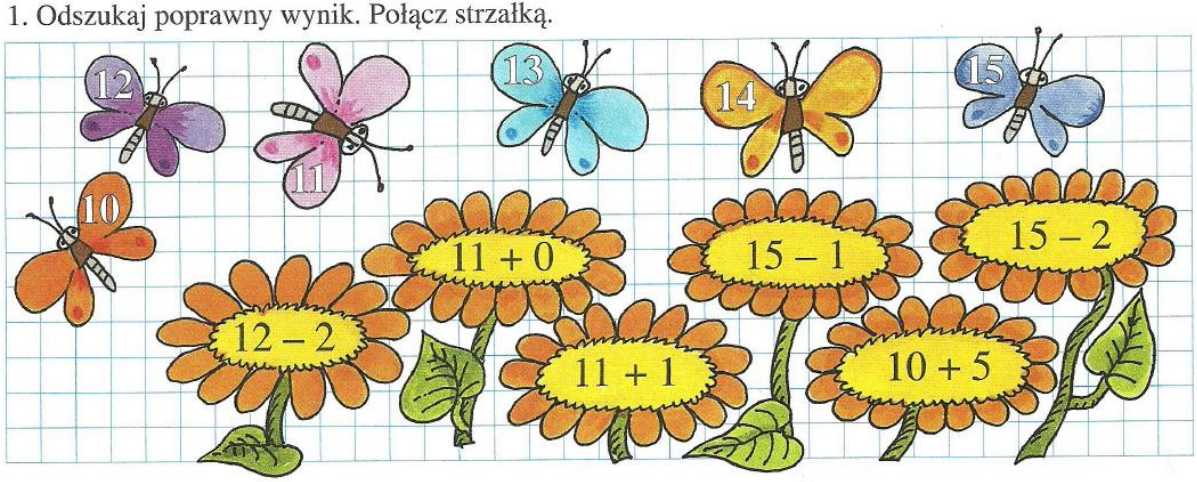

Odszukaj poprawny wynik. Połącz strzałką.

2. Narysuj kwiaty. Napisz działanie. Oblicz.

W ogródku rosło 15 tulipanów.
Weronika wycięła 5 tulipanów.
Ile tulipanów zostało w ogródku?

Narysuj.

Oblicz.

Odpowiedź:

3.

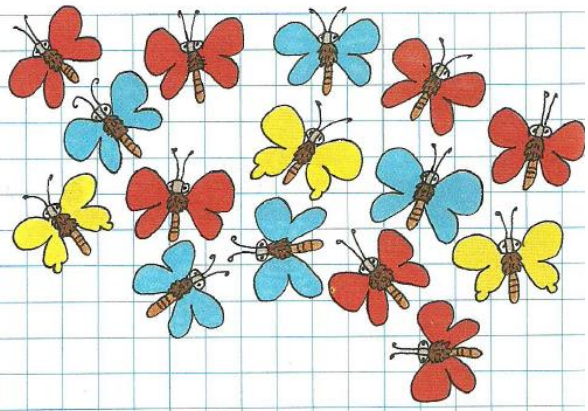

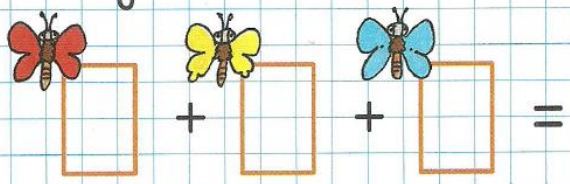

Napisz działanie. Oblicz.

Nad łąką latają motyle. Policz, ile.

Odpowiedź: